EINE RECHENGESCHICHTE

Erzähle die Rechengeschichten, indem du die richtigen Ziffern unter die Geschichten schreibst.

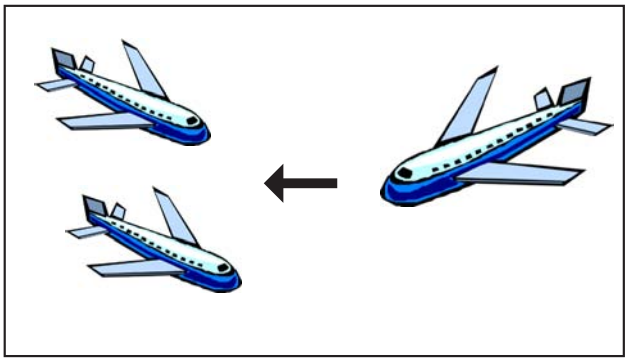

☐ + ☐ = ☐

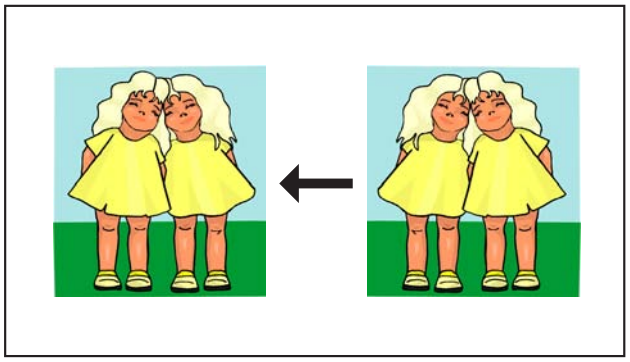

☐ + ☐ = ☐

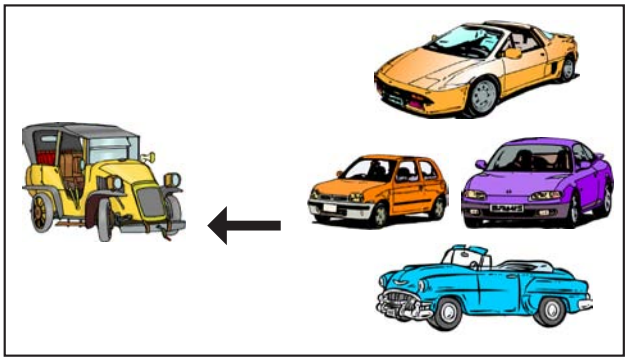

☐ + ☐ = ☐

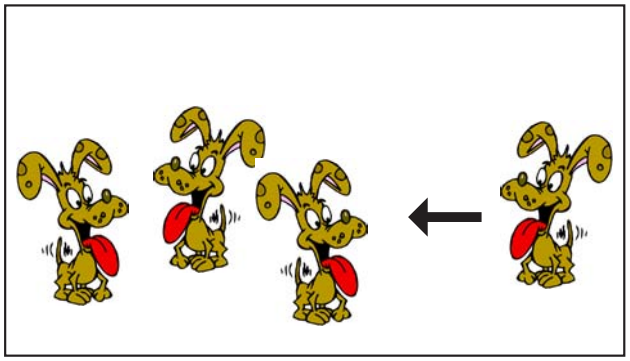

☐ + ☐ = ☐

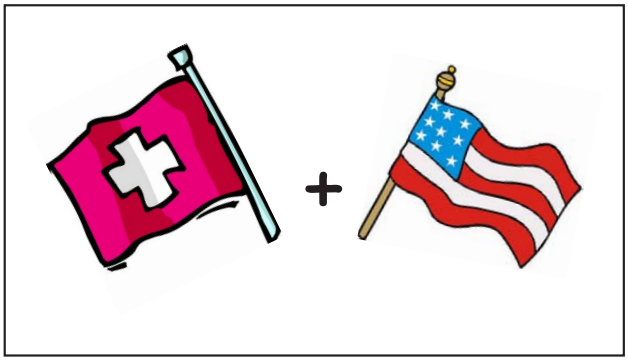

☐ + ☐ = ☐

Jetzt ist es umgekehrt, versuche nun selbst eine Rechengeschichte zu malen.

2 + 1 = 3

JI © Aduis